VLOTJE 67 IK KAN veelvlakken en niet-veelvlakken herkennen.

1 Zet een kruisje in alle vlakke figuren.

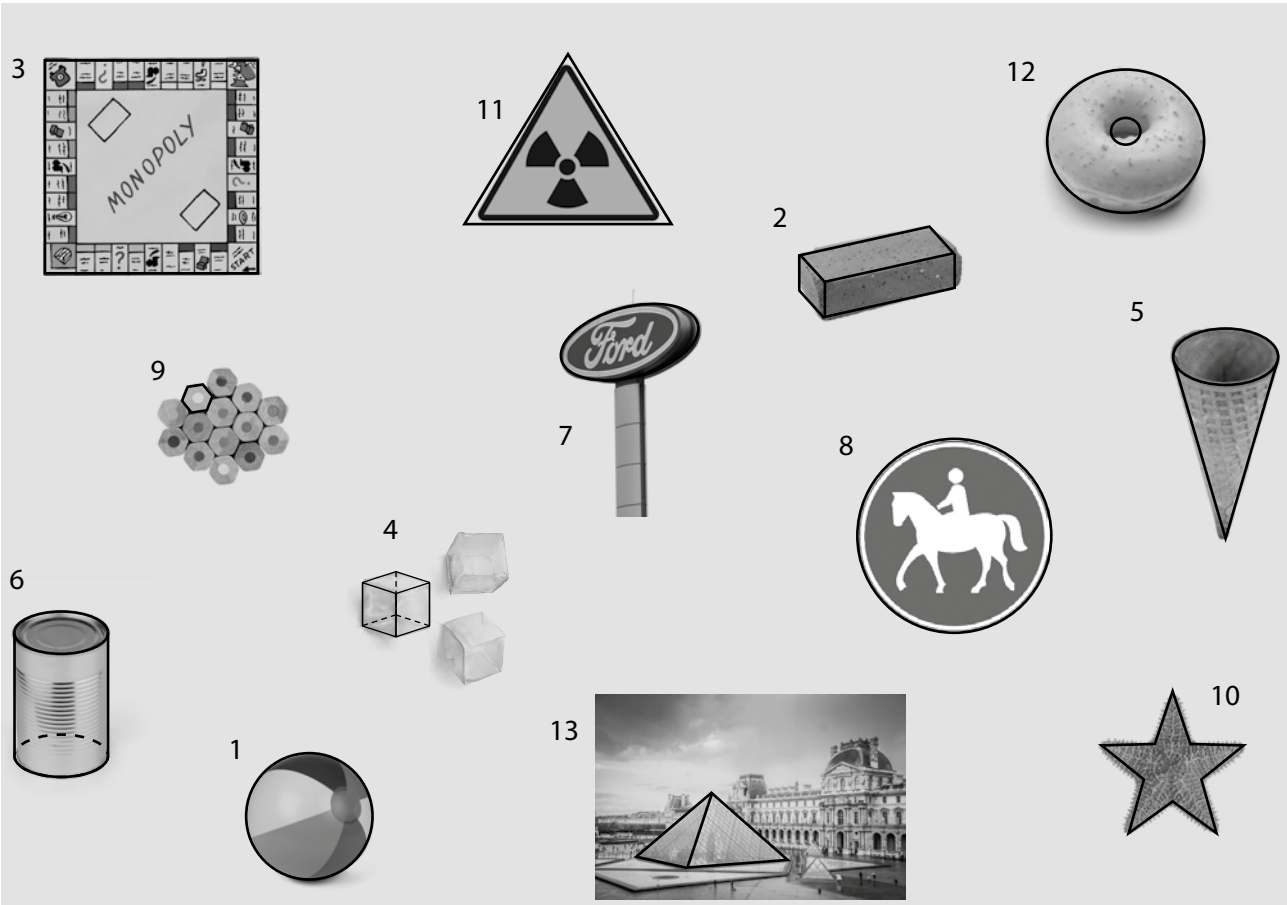

2 Noteer het nummer van elke afbeelding van oefening 1 op de juiste stippellijn in het schema.

NIET-VLAKKE FIGUREN (of ruimtefiguren)
.....

VLAKKE FIGUREN	
veelhoek	
driehoek	.....
vierhoek	.....
vijfhoek	.....
zeshoek	.....
andere	.....

niet-veelhoek	
cirkel	.....
andere	.....

3 Vlakke figuren aanduiden op de gebruiksvoorwerpen
Markeer de best passende naam.

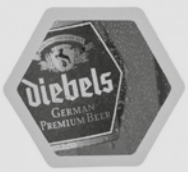			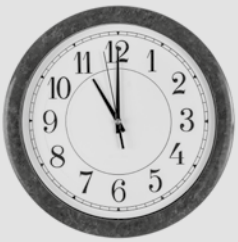			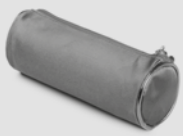		
rechthoek	vierkant	zeshoek	rechthoek	vierkant	cirkel	rechthoek	cirkel	andere vlakke figuur
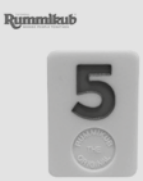			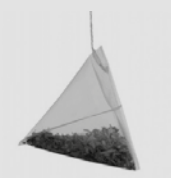			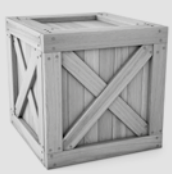		
rechthoek	vierkant	cirkel	rechthoek	vierkant	driehoek	rechthoek	vierkant	driehoek

4 Verbind met de juiste vorm.

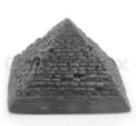	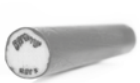	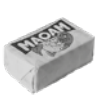	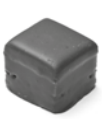	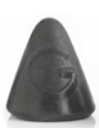	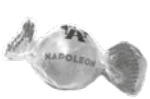
•	•	•	•	•	•
•	•	•	•	•	•
balkvormig	kegelvormig	piramidevormig	kubusvormig	cilindervormig	bolvormig